2)

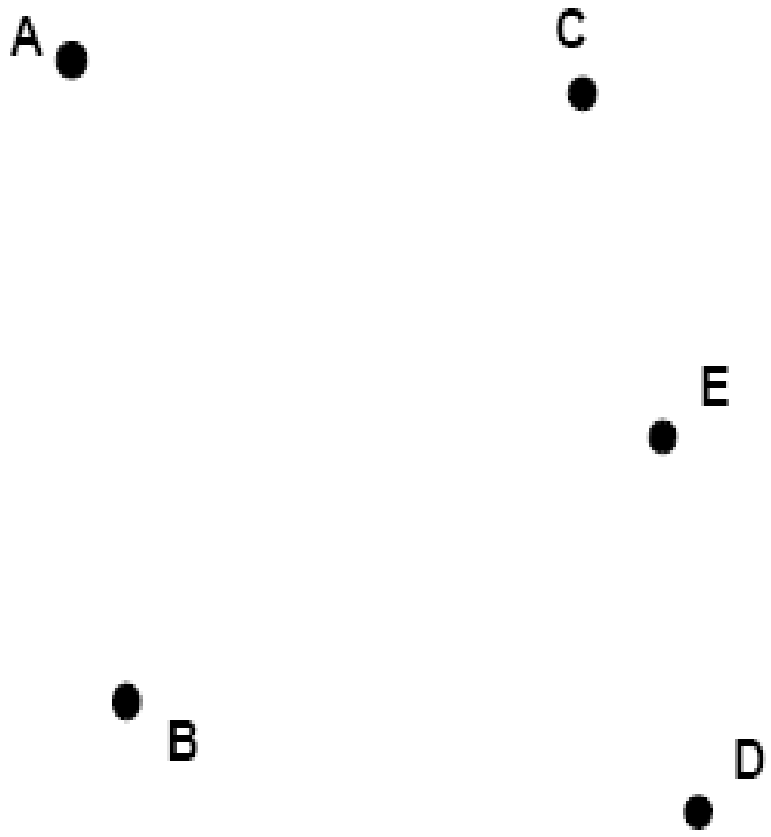

Prends ta règle et suis les instructions.

- Trace le segment qui va du point A au point B.
- Trace le segment qui va du point A au point D.
- Trace ensuite la droite qui passe par B et C.
- Dessine le point où se croisent la droite BC et le segment AD. Appelle-le le point F.
- Trace pour terminer le segment FE

CORRECTION.

2)

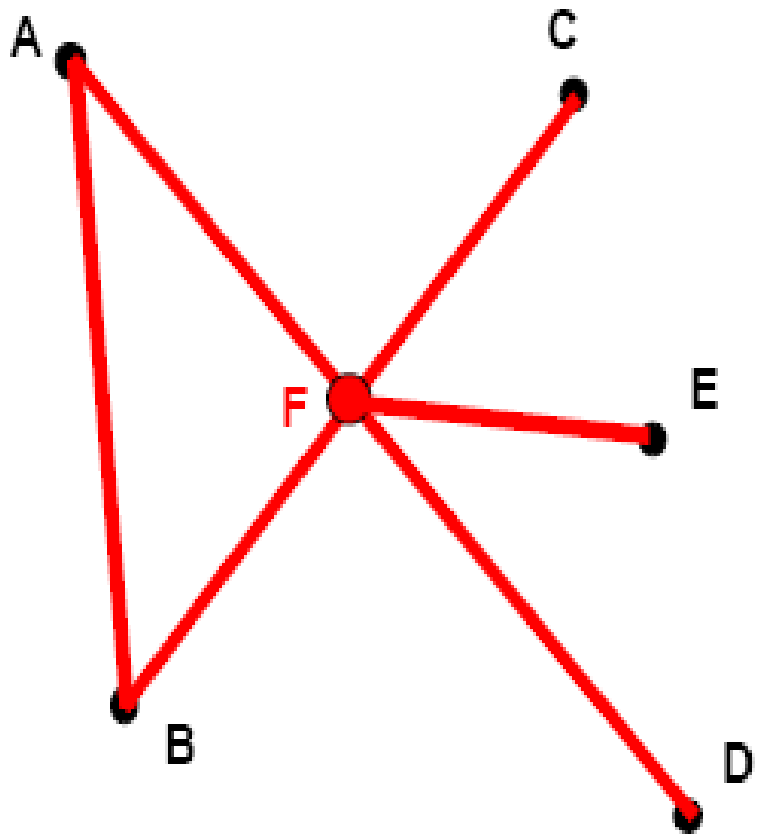

Prends ta règle et suis les instructions.

- Trace le segment qui va du point A au point B.
- Trace le segment qui va du point A au point D.
- Trace ensuite la droite qui passe par B et C.
- Dessine le point où se croisent la droite BC et le segment AD. Appelle-le le point F.
- Trace pour terminer le segment FE